# Livret de MATHÉMATIQUES

**Période 1**

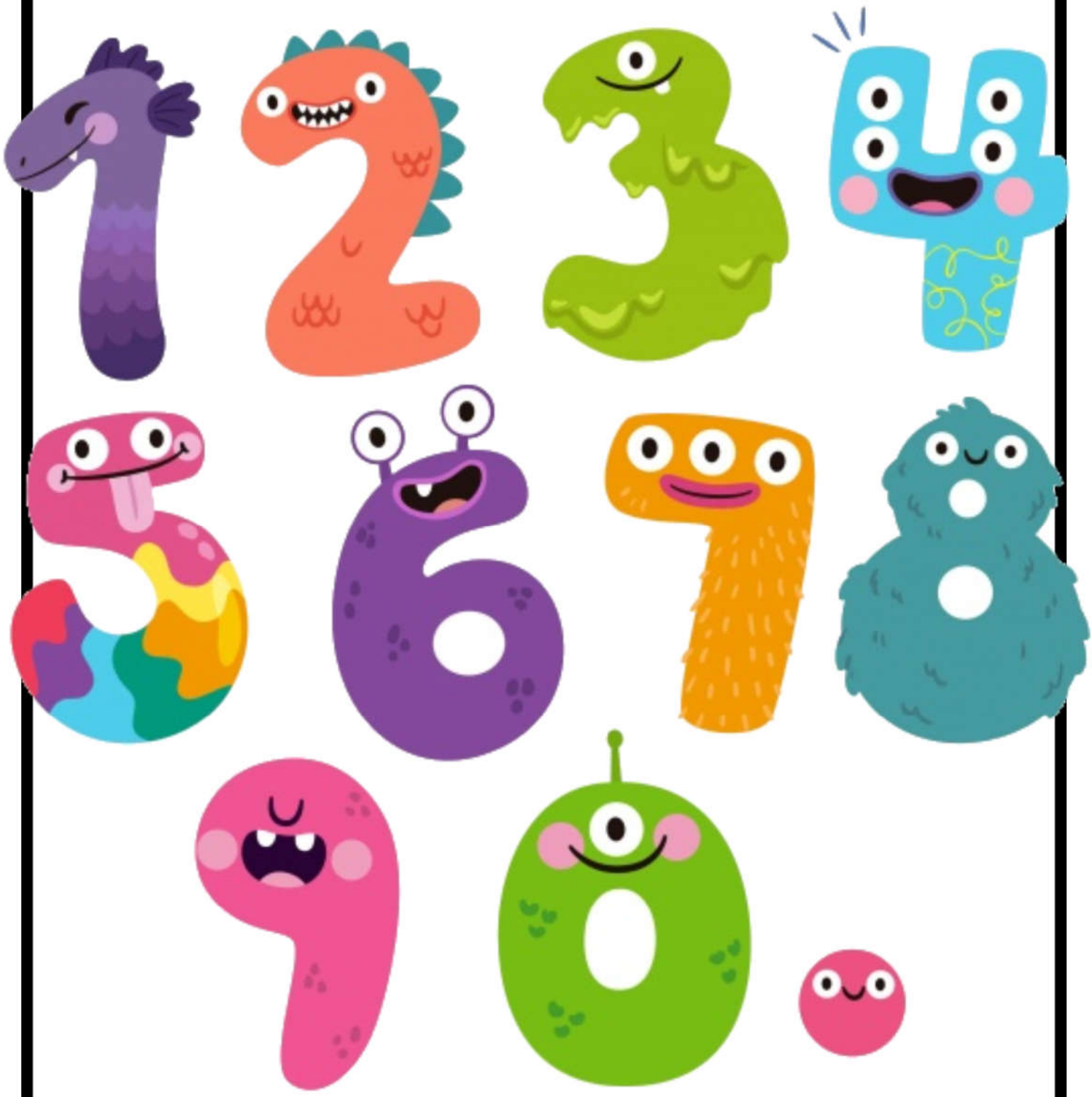

PRÉNOM : _____

| | | | | | | | | | |
|---|---|---|---|---|---|---|---|---|---|
| 0 | 1 | 2 | 3 | 4 | 5 | 6 | 7 | 8 | 9 |
| 10 | 11 | 12 | 13 | 14 | 15 | 16 | 17 | 18 | 19 |
| 20 | 21 | 22 | 23 | 24 | 25 | 26 | 27 | 28 | 29 |
| 30 | 31 | 32 | 33 | 34 | 35 | 36 | 37 | 38 | 39 |

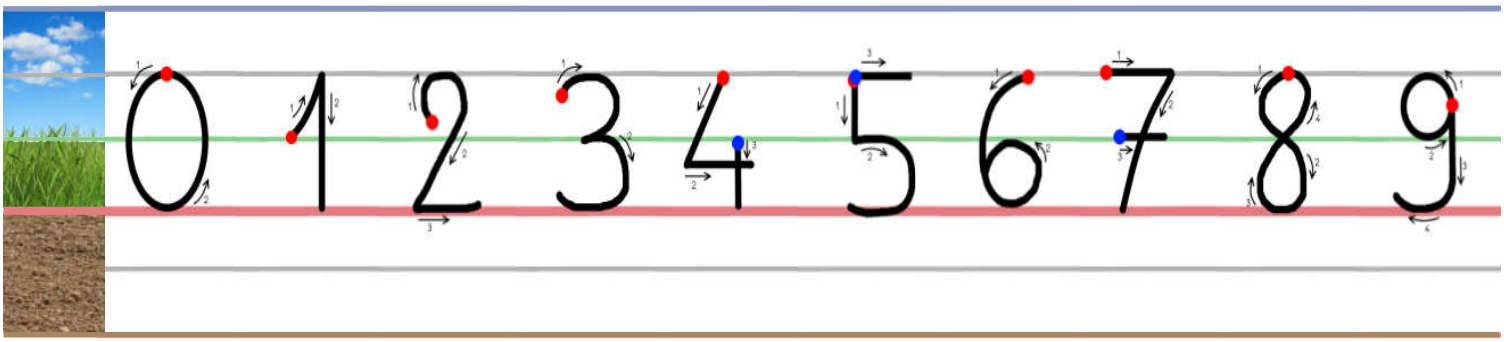


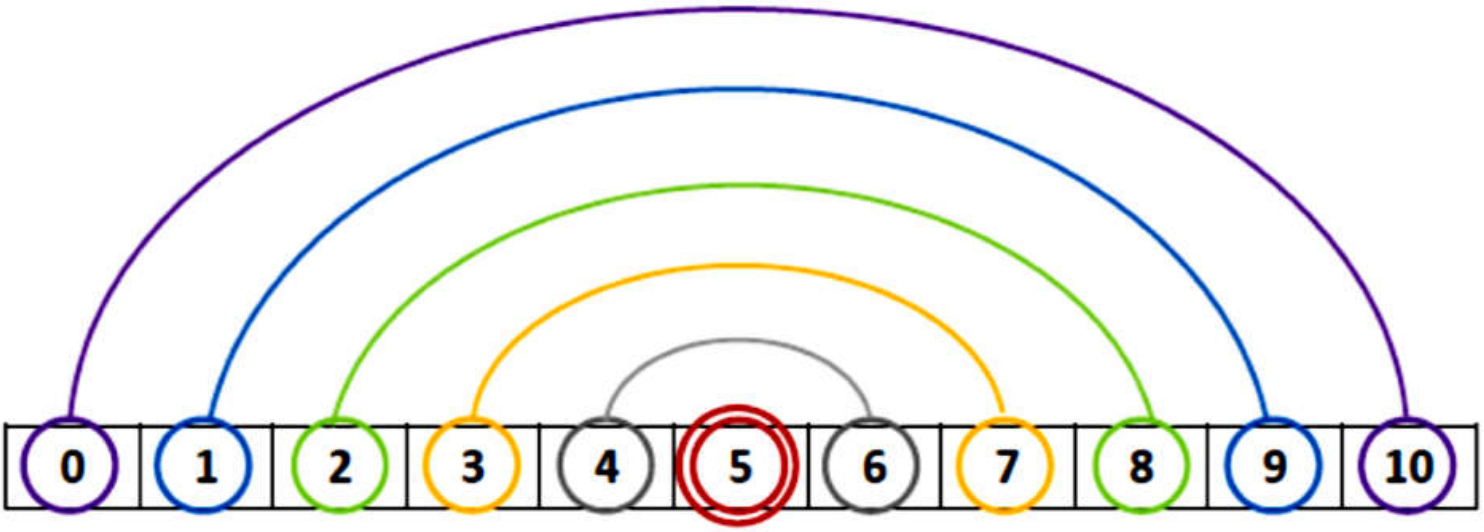

# TRACER À LA RÈGLE

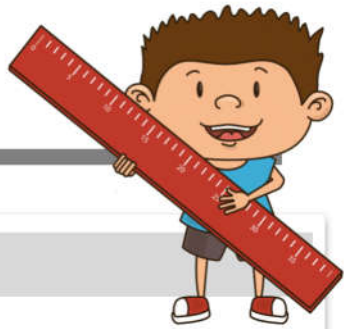

**1**

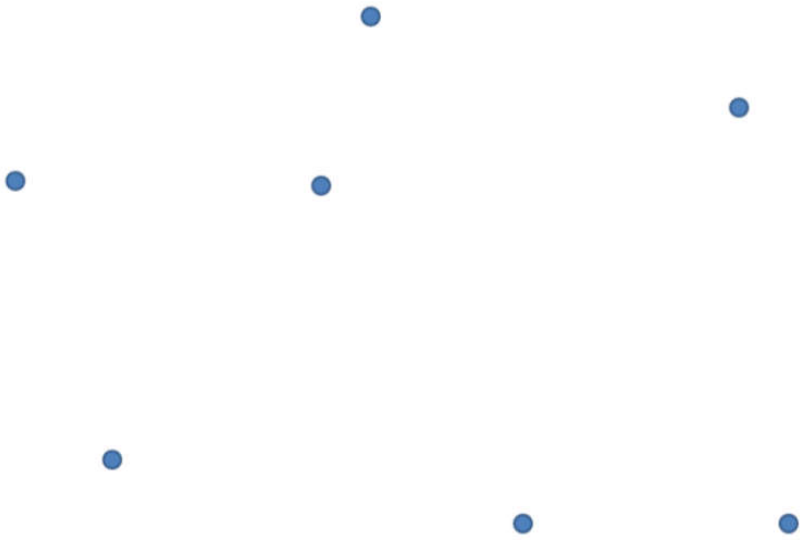

**Trace des traits à la règle pour attacher tous les points.**

**2**

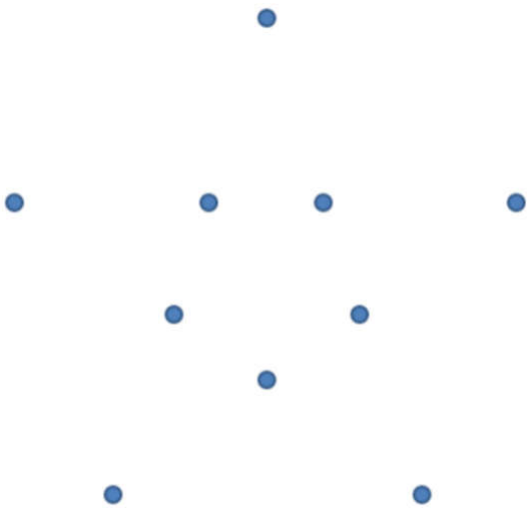

**Trace des traits à la règle pour attacher tous les points.**

# COMPTER JUSQU'À 10

## 1 Complète la suite numérique jusqu'à 10.

| | | | | | | | | | |
|---|---|---|---|---|---|---|---|---|---|
| 1 | ... | ... | ... | 5 | ... | ... | ... | ... | 10 |

## 2 Compte et écris le nombre de cases.

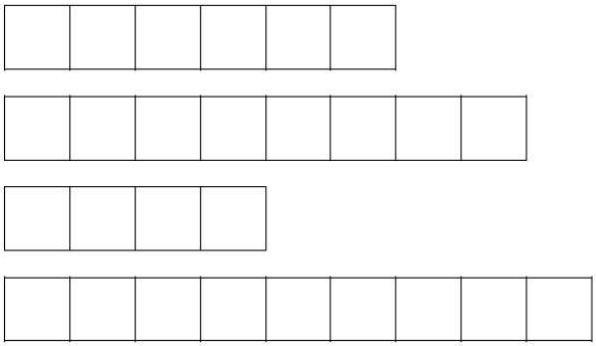

→ .....

→ .....

→ .....

→ .....

## 3 Compte et écris le nombre de chaque objet.

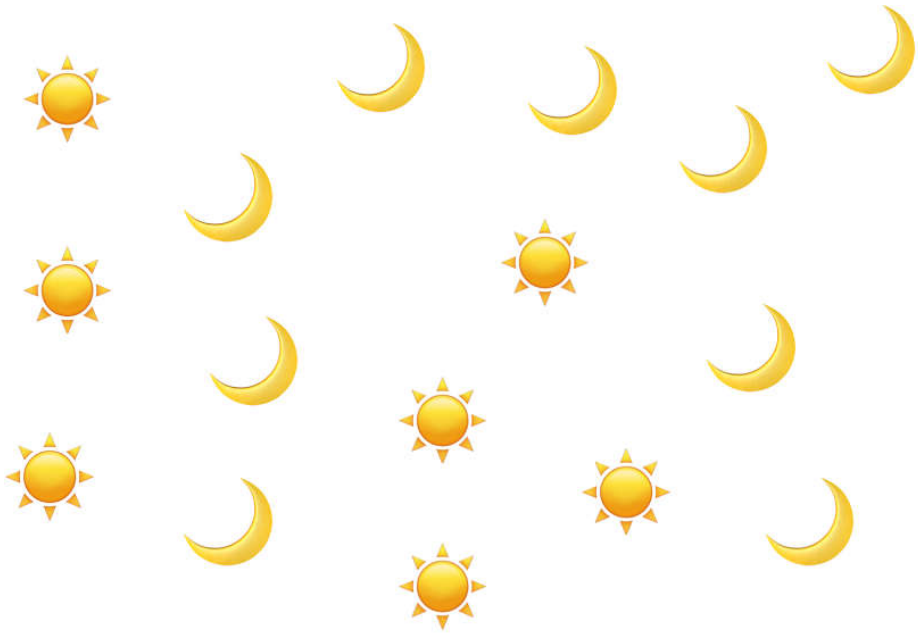

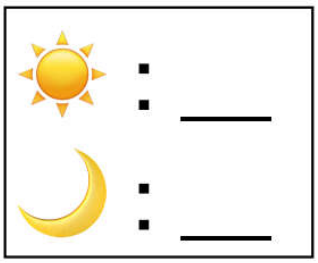

BONUS

# DEVOIRS

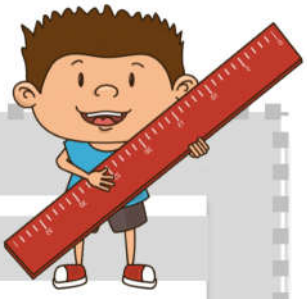

## 1 Relie les points avec un symbole identique avec la règle.

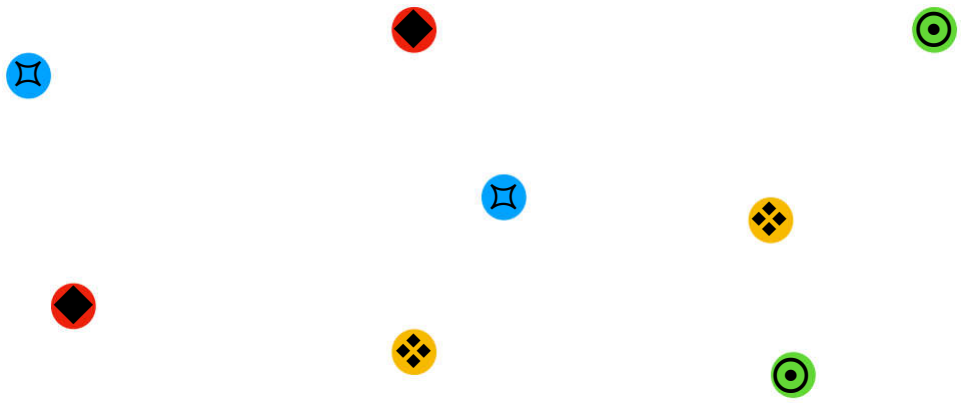

## 2 Dessine les pièces de 1€ nécessaires pour faire 5€ et 10€.

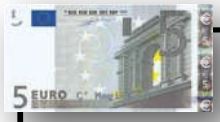

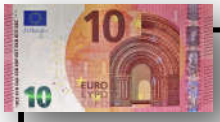

1€

# DÉCOMPOSER UN NOMBRE

**1**

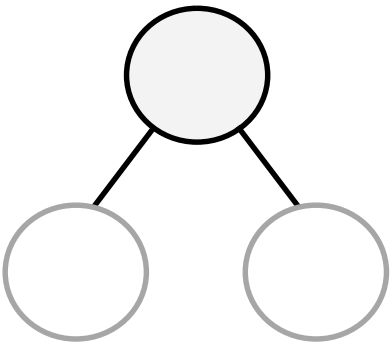

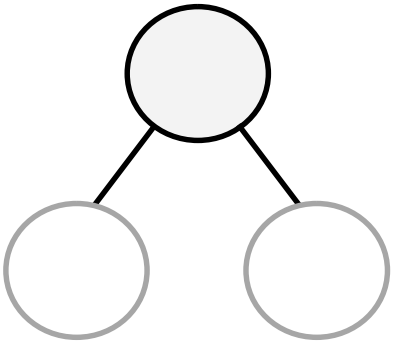

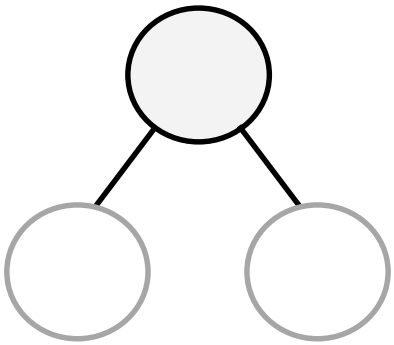

**Cherche plusieurs façons de faire...**

# SE REPÉRER SUR UNE FEUILLE

**1** **Réalise les consignes dictées.**

# COMPARER DES NOMBRES

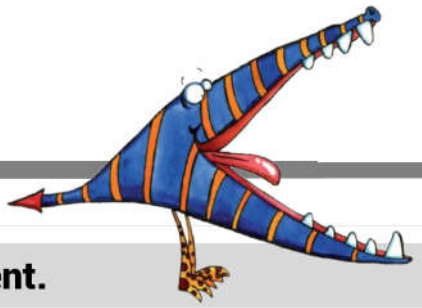

**1** **Recopie les comparaisons effectuées collectivement.**

**2** **Recopie et compare les nombres écrits au tableau.**

# CALCULER EN LIGNE

**1** **Recopie et effectue les opérations.**

# CONNAÎTRE LA SUITE NUMÉRIQUE

**2** **Complète.**

| | | | | | |
|---|---|---|---|---|---|
| 2 | 3 | ... | ... | 6 | 7 |
| 3 | ... | 5 | ... | 7 | ... |
| 10 | 9 | 8 | ... | ... | ... |

# CONNAÎTRE LES COMPLÉMENTS À 10

**1**

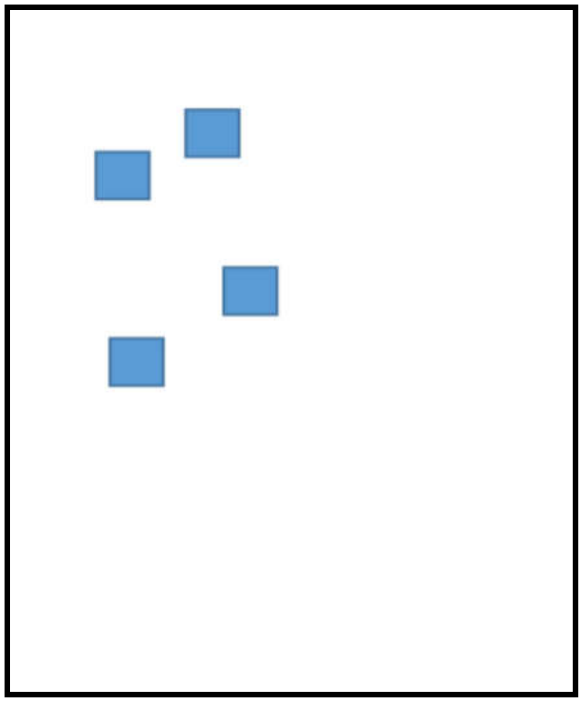

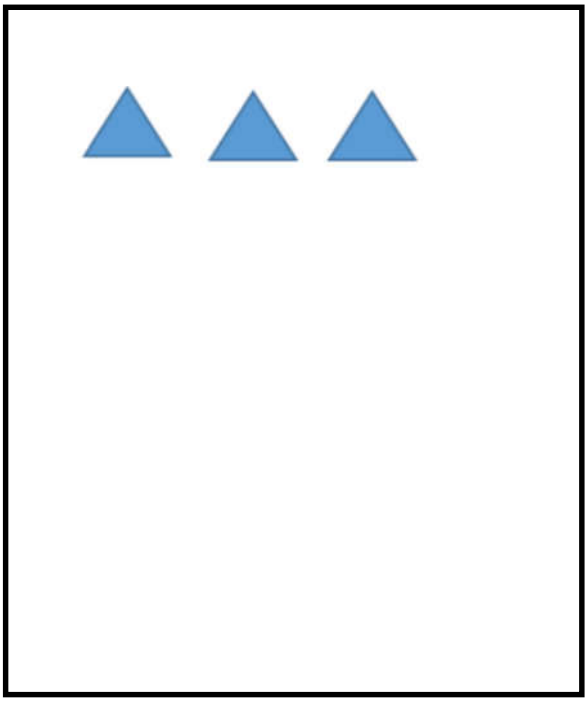

**Complète pour faire 10.**

# COMPARER LES NOMBRES

**2** **Complète.**

8 … 3

11 … 8

7 … 10

16 … 9

18 … 17

23 … 19

# CALCULER EN LIGNE

**1** **Calcule.**

2 + 1 = ...  4 + 5 = ...

4 + 3 = ...  4 + 4 = ...

7 + 2 = ...  5 + 2 = ...

**2**

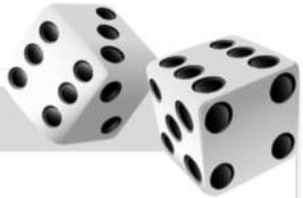

**Tire deux dés et additionne les deux nombres.**

# RÉSOUDRE UN PROBLÈME

**1**

Papa prépare les vis pour monter le meuble.

Il a déjà 5 vis. Il ouvre un sachet et pose 4 autres vis.

Combien de vis a-t-il au total ?

# CALCULER EN LIGNE

**2** **Recopie et effectue les opérations.**

# DEVOIRS

**1** **Lire les mots-nombre suivants. Copie les mots-nombre.**

un - deux - trois - deux - un - deux - un - deux - un

deux - un - trois - deux - un - trois - deux

UN DEUX

TROIS

**2** **Lire les mots-nombre suivants. Copie les mots-nombre.**

quatre - cinq - six - quatre - six - cinq - six - quatre

six - cinq - quatre - six - quatre - cinq

QUATRE CINQ

SIX

**3** **Lire les mots-nombre suivants. Copie les mots-nombre.**

sept - huit - neuf - dix - sept - neuf - huit - dix

sept - huit - dix - neuf - sept - huit - sept

SEPT HUIT

NEUF DIX

# CONNAÎTRE LE VOCABULAIRE DES FORMES GÉOMÉTRIQUES

**1** **Complète les fiches d'identité de chaque forme géométrique.**

| | | |
|---|---|---|
| **Triangle** 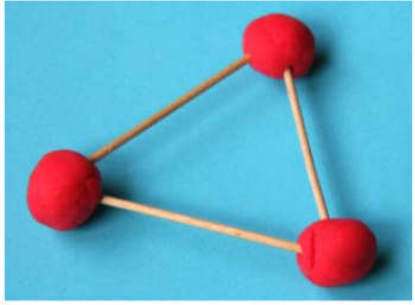 | Nombre de sommets : 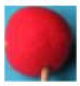 | ... |
| | Nombre de côtés : 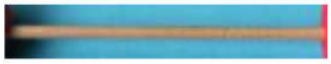 | ... |

| | | |
|---|---|---|
| **Carré** 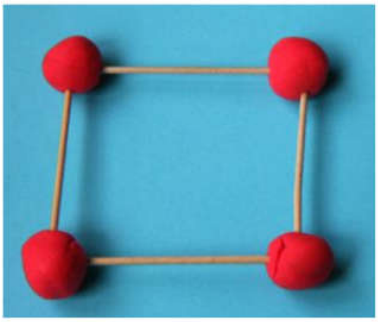 | Nombre de sommets : 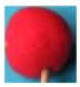 | ... |
| | Nombre de côtés : 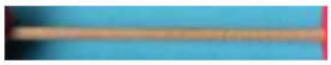 | ... |

| | | |
|---|---|---|
| **Rectangle** 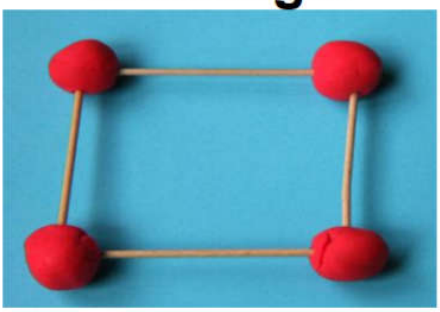 | Nombre de sommets : 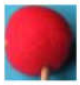 | ... |
| | Nombre de côtés : 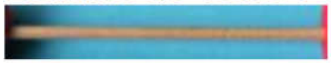 | ... |

**2** **Colle sur la même bande les informations sur les formes géométriques.**

| | | |
|---|---|---|
| | | |

| | | |
|---|---|---|
| | | |

| | | |
|---|---|---|
| | | |

# COMPRENDRE LE NOMBRE

**1** **Complète la fiche comme dans l'exemple.**

| | |
|---|---|
| **J'entends** | *dix-un*<br>« onze » |
| **Je représente avec des cubes** | 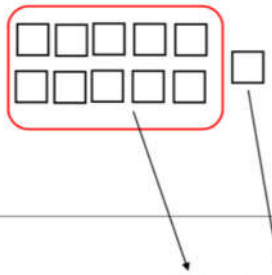 |
| **J'organise** | 10 + 1 |
| **J'écris en chiffres** | 11 |

| | | | |
|---|---|---|---|
| **J'entends** | dix-deux<br>*« douze »* | dix-trois<br>*« treize »* | dix-quatre<br>*« quatorze »* |
| **Je représente avec des cubes.** | | | |
| **J'organise** | ... + ... | ... + ... | ... + ... |
| **J'écris en chiffres** | ... | ... | ... |

2

| J'entends | dix-cinq<br>*« quinze »* | dix-six<br>*« seize »* | *« dix-neuf »* |
|---|---|---|---|
| **Je représente avec des cubes.** | | | |
| **J'organise** | ... + ... | ... + ... | ... + ... |
| **J'écris en chiffres** | ... | ... | ... |

3

| J'entends | « dix-sept » | « dix-huit » | « vingt » |
|---|---|---|---|
| **Je représente avec des cubes** | | | |
| **J'organise** | ... + ... | ... + ... | ... + ... |
| **J'écris en chiffres** | ... | ... | ... |

**4**

| J'entends | « vingt –trois » | « vingt –cinq» | « vingt –neuf » |
|---|---|---|---|
| Je représente avec des cubes. | | | |
| J'organise | ... + ... | ... + ... | ... + ... |
| J'écris en chiffres | ... | ... | ... |

# TRACER UN CARRÉ

**1**

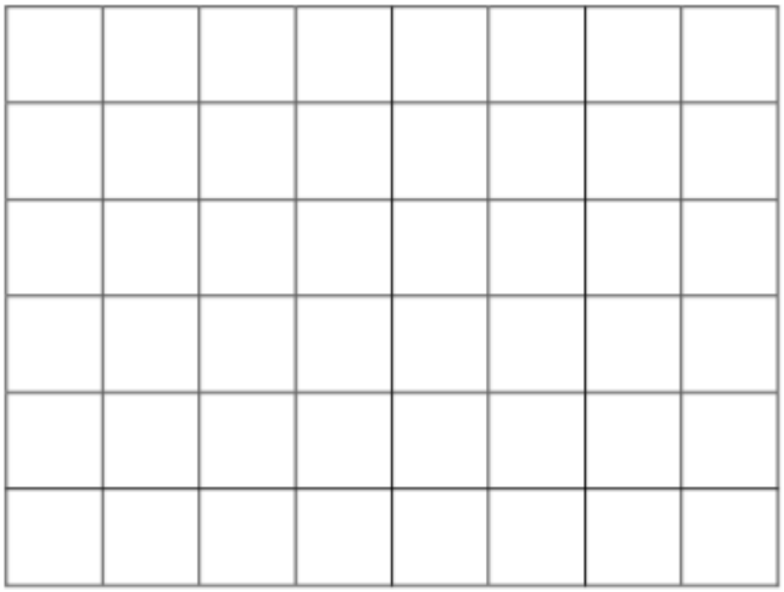

**Trace un carré.**

**2**

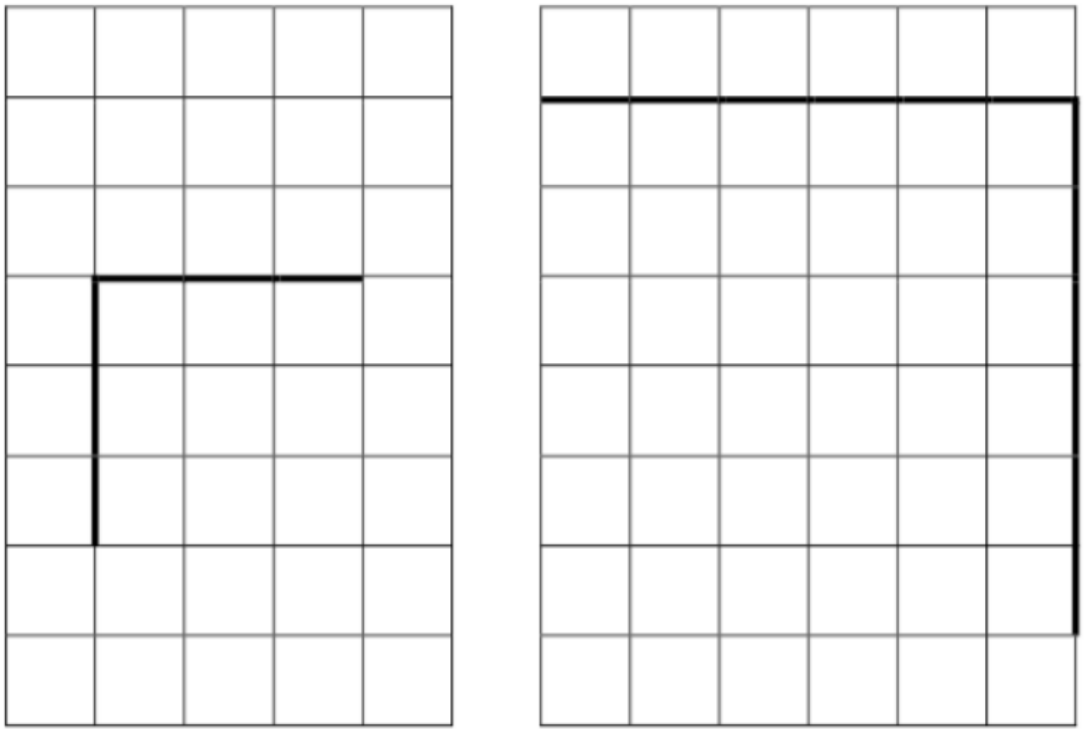

**Finis les carrés.**

# TRACER UN RECTANGLE

**1**

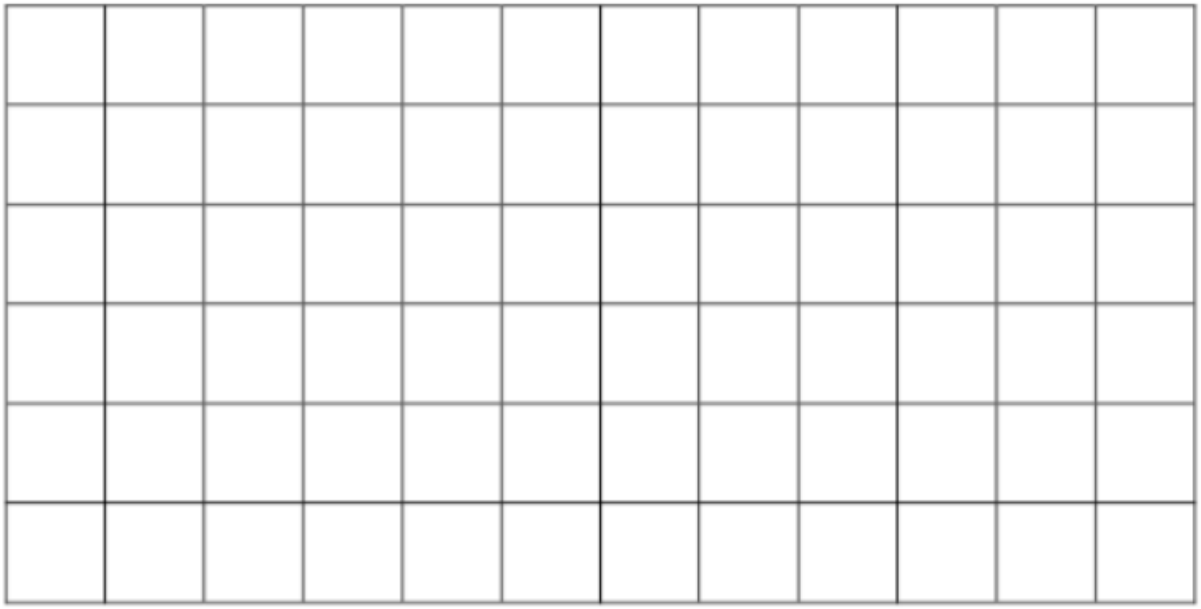

**Trace un rectangle.**

## 2 Finis les rectangles.

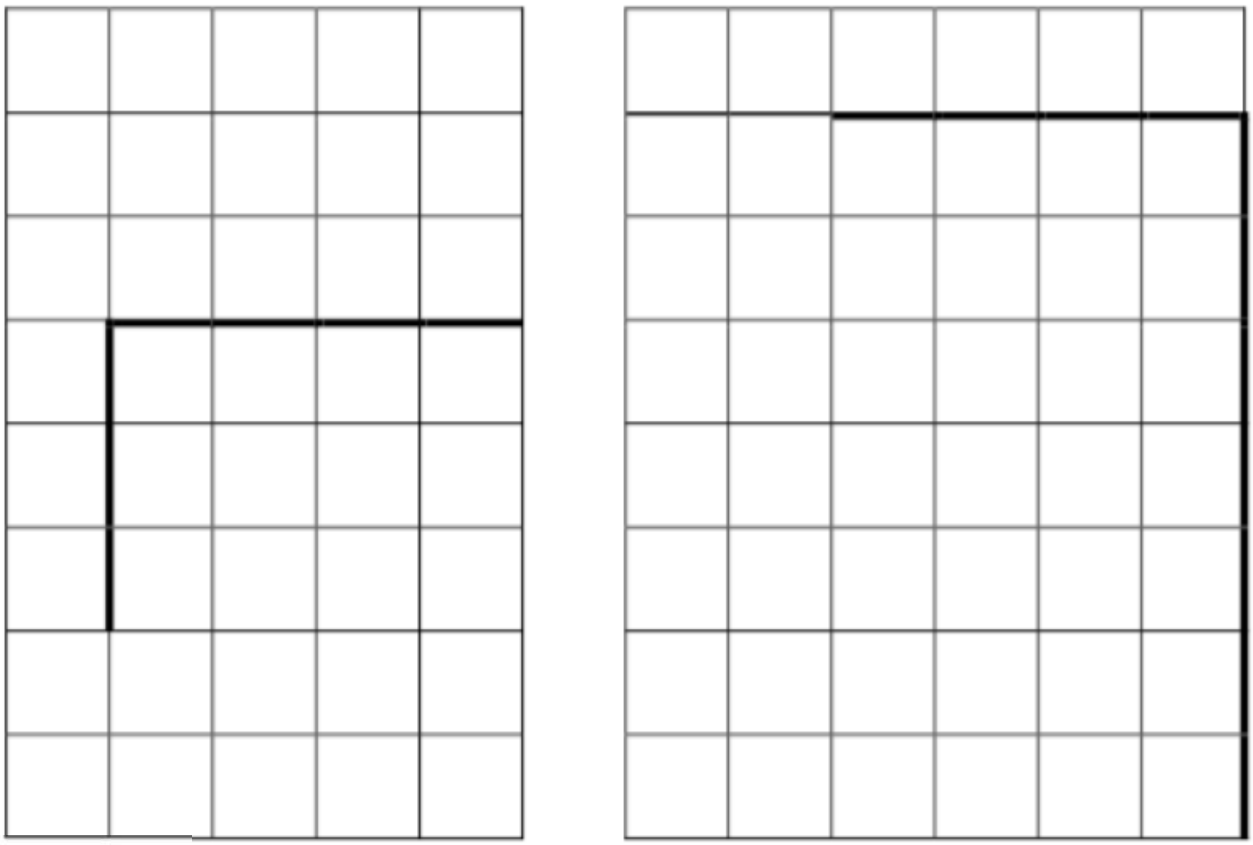

# DEVOIRS

## 1 Ecrire les mots-nombre en lettres.

1

2

3

4

5